1. Dibuja más que (+) la cantidad dada:

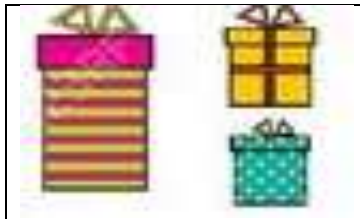	
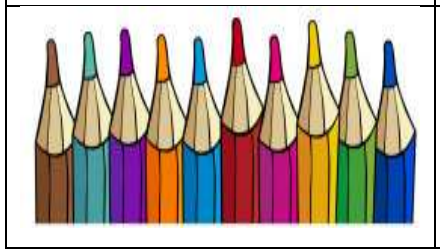	

2. Dibuja menos que (−) la cantidad dada:

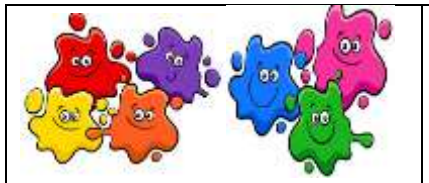	
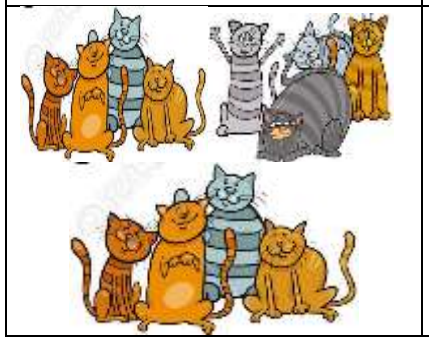	

3. Dibuja las cantidades correspondientes según el símbolo.

+		−
	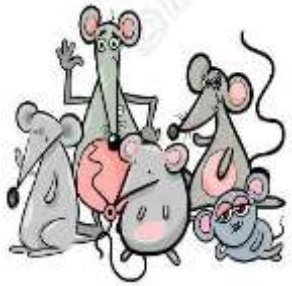	
	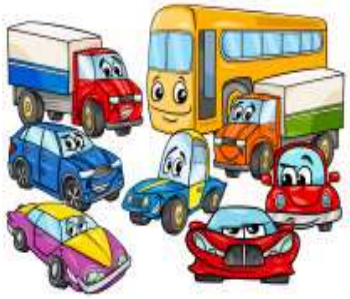	
	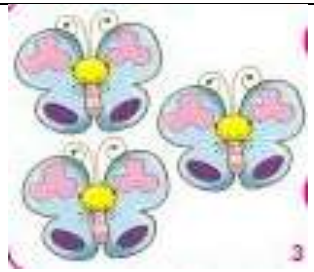	

Nombra los números de forma descendente, ascendente y aleatoria.

40
41
42
43
44
45
46
47
48
49

4.

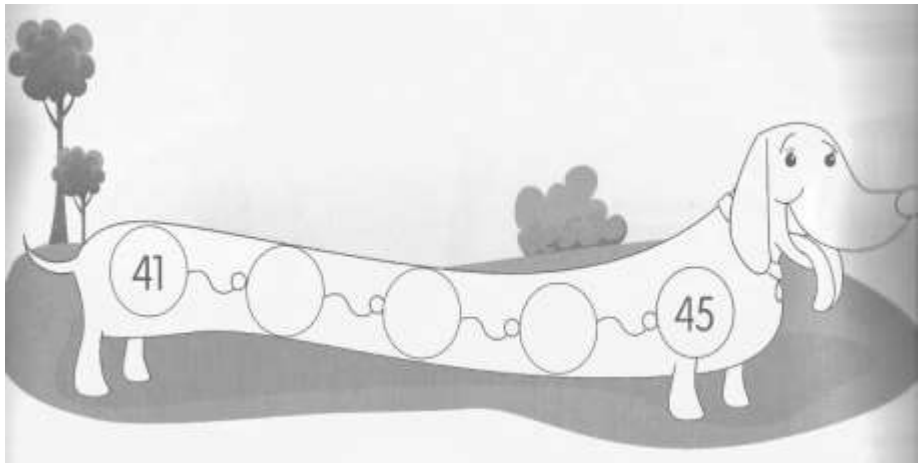

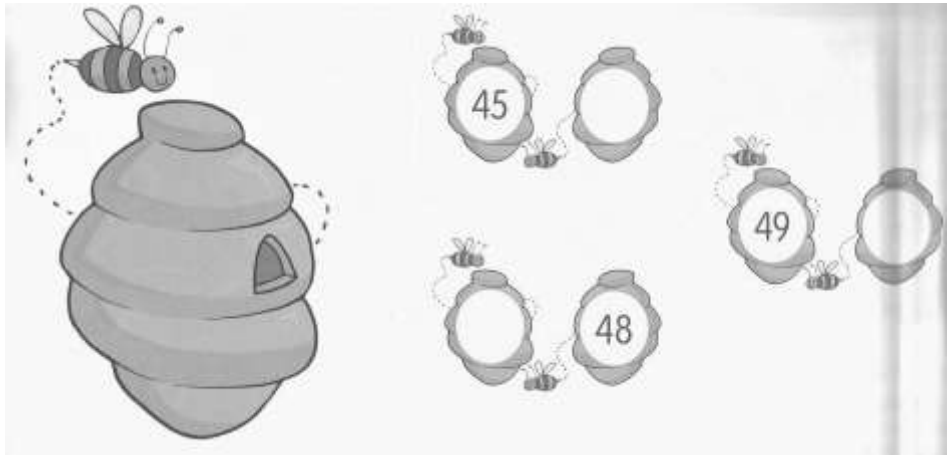

Completa las series.

ASPECTOS A TENER EN CUENTA:

- Si no puede imprimir o reproducir las fichas, la niña puede dar solución a las respuestas en el cuaderno convencional. (Como lo hicimos en la clase de la semana pasada)
- **Evidencia:** Tomarle una foto a la ficha (que sea nítida y clara) o escanearlas y anexarla a un documento Word y convertir este archivo en **PDF** y subirla a la plataforma.

Las estudiantes con cuenta demo, adjuntarlo al correo:
isabelcristinarroyave@colegiosantateresitamedellin.edu.co

La fecha límite para subir la tarea a la plataforma de Norma es el jueves 23 de julio a las 11:30 p.m.